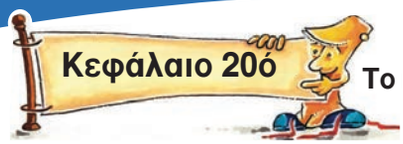

Το κλάσμα ως ακριβές πηλίκο διαίρεσης

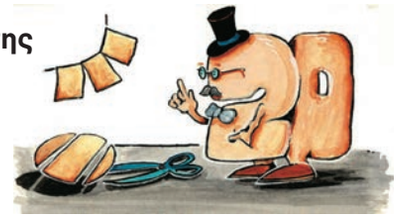

Ποιος θα με βοηθήσει στο μοίρασμα;

Άσκηση 1η

Να εκράσεις με κλάσματα τα πηλίκα των διαιρέσεων και να τα απλοποιήσεις όπου είναι δυνατόν:

α) 3 : 5 ....., **β)** 8 : 1000 ....., **γ)** 20 : 50 ....., **δ)** 1 : 3.....

Άσκηση 2η

Να κάνεις τη διαίρεση που εκφράζεται με καθένα από τα παρακάτω κλάσματα:

$\frac{3}{25}$		$\frac{1}{25}$		$\frac{18}{3}$		$\frac{45}{72}$	

Άσκηση 3η

Σημείωσε το σωστό:

$\frac{73}{100}$	☐ 73 ☐ 7,3 ☐ 0,73	$\frac{730}{1000}$	☐ 0,73 ☐ 7,3 ☐ 73	$\frac{531}{100}$	☐ 5,31 ☐ 53,1 ☐ 0,531	$\frac{531}{1000}$	☐ 0,531 ☐ 5,31 ☐ 53,1

Άσκηση 4η

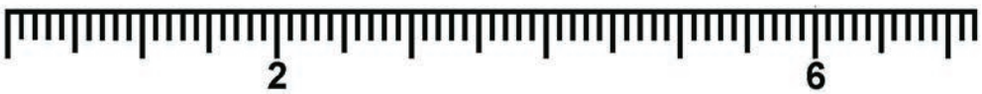

Να σημειώσεις στην αριθμογραμμή τα ακόλουθα μήκη:

α) $\frac{4}{5}$ μ. **β)** $\frac{8}{4}$ μ. **γ)** $\frac{50}{100}$ μ. **δ)** $\frac{12}{8}$ μ. **ε)** $\frac{3}{5}$ μ.

Πρόβλημα 1ο

Ένας φούρνος με 4 κιλά αλεύρι φτιάχνει 10 ψωμάκια. Να υπολογίσεις πόσο αλεύρι χρειάζεται για κάθε ψωμάκι: α) σε κιλά και β) σε γραμμάρια.

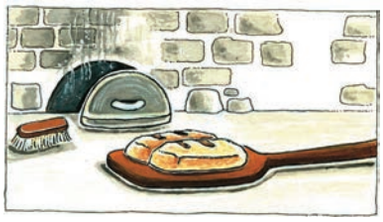

Λύση

Απάντηση:.....

10-0171_MATHIMATIKA_B_TEU_ST_DHM.indd 9 2/4/13 12:13 PM

Πρόβλημα 2ο

Ένα δοχείο περιέχει 8 λίτρα νερού. Αν το νερό μοιραστεί εξίσου σε 3 κανάτες, πόσο νερό θα χωρέσει κάθε κανάτα; Να εκφράσεις το αποτέλεσμα με δύο τρόπους. Ποιος είναι ο πιο ακριβής;

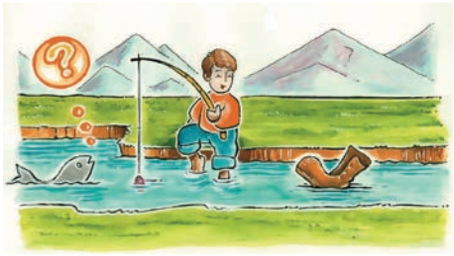

Λύση

Απάντηση:.....

Πρόβλημα 3ο

Η Μαριάννα έφτιαξε 6 κρέπες για τα δύο παιδιά της. Ήρθαν όμως και δύο φίλοι τους και έτσι τις μοίρασε σε 4 ίσες μερίδες. Πόσο έφαγε κάθε παιδί;

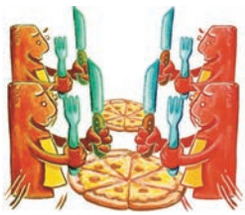

Λύση

Απάντηση:.....

Δραστηριότητα με προεκτάσεις: *«Ποιος είναι πιο ψηλός;»*

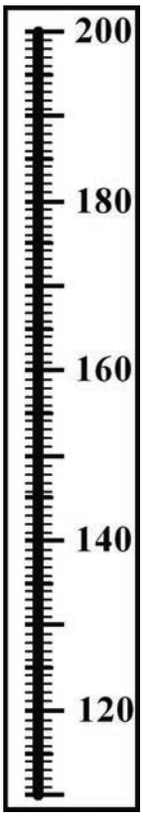

Τρεις φίλοι μέτρησαν τα ύψη τους και, για να μπερδέψουν ο ένας τον άλλον, ανακοίνωσαν το αποτέλεσμα της μέτρησης με διαφορετικό τρόπο:

α) Πέτρος: $1\frac{15}{25}$ μ., **β)** Ανδρέας: $1\frac{580}{1000}$ μ., **γ)** Μιχάλης: $\frac{155}{100}$ μ.,

Να μετατρέψεις τους αριθμούς σε δεκαδικούς και να σημειώσεις ένα γράμμα για τον καθένα στη διπλανή αριθμογραμμή στο σημείο που αντιστοιχεί στο ύψος του καθενός.

Λύση

Απάντηση:.....

Θέματα για διερεύνηση και συζήτηση

- Στο βιβλίο των ρεκόρ Γκίνες (Guinness) καταγράφεται ο ψηλότερος άνθρωπος. Κάντε με την ομάδα σας μια εκτίμηση για το ύψος του και επαληθεύστε στην ιστοσελίδα www.guinnesworldrecords.com.
- Εργαστείτε με τον ίδιο τρόπο εκτιμώντας το ύψος του πιο ψηλού θηλαστικού.

10-0171_MATHIMATIKA_B_TEU_ST_DHM.indd 10 2/4/13 12:13 PM