ΟΝΟΜΑ: _____

ΜΑΘΗΜΑΤΙΚΑ 2η ΕΝΟΤΗΤΑ

Κεφ.13: Πρόσθεση και ανάλυση των αριθμών μέχρι το 5 (ΙΙ)

1.

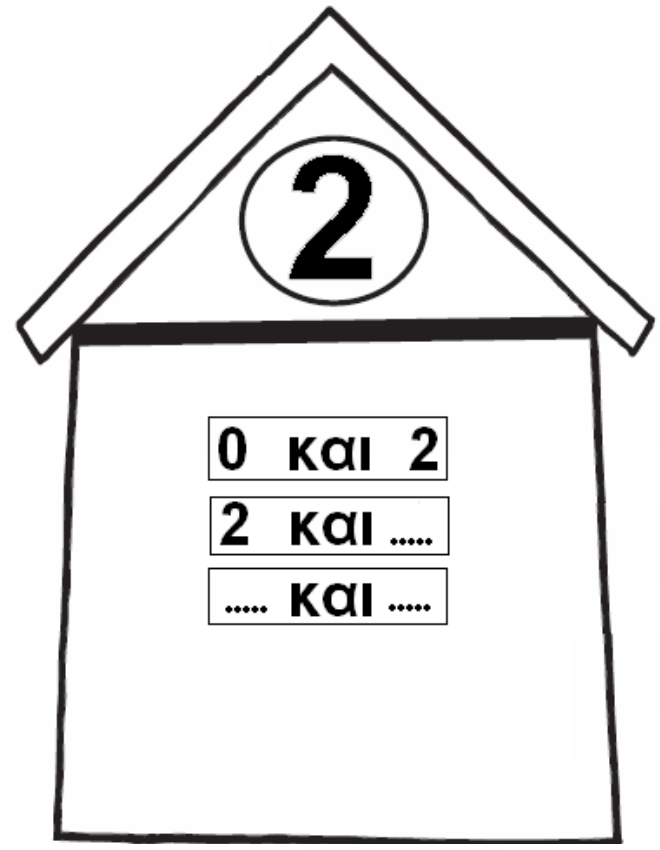

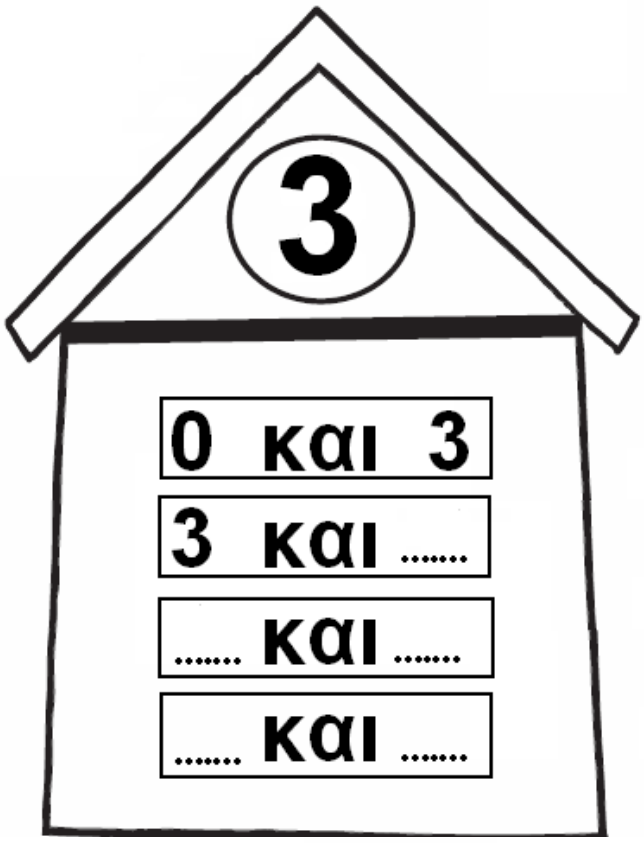

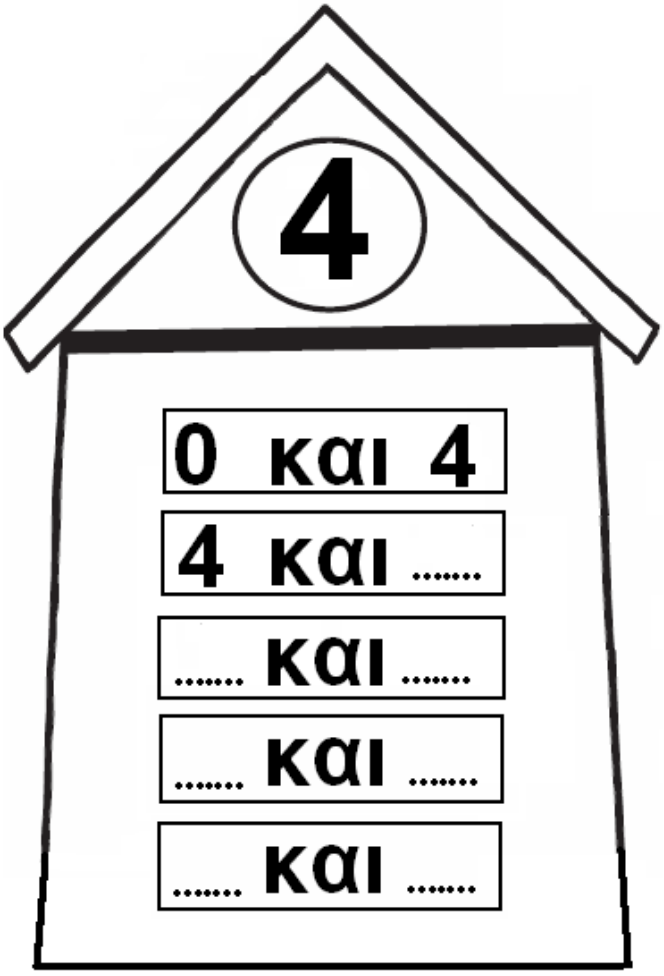

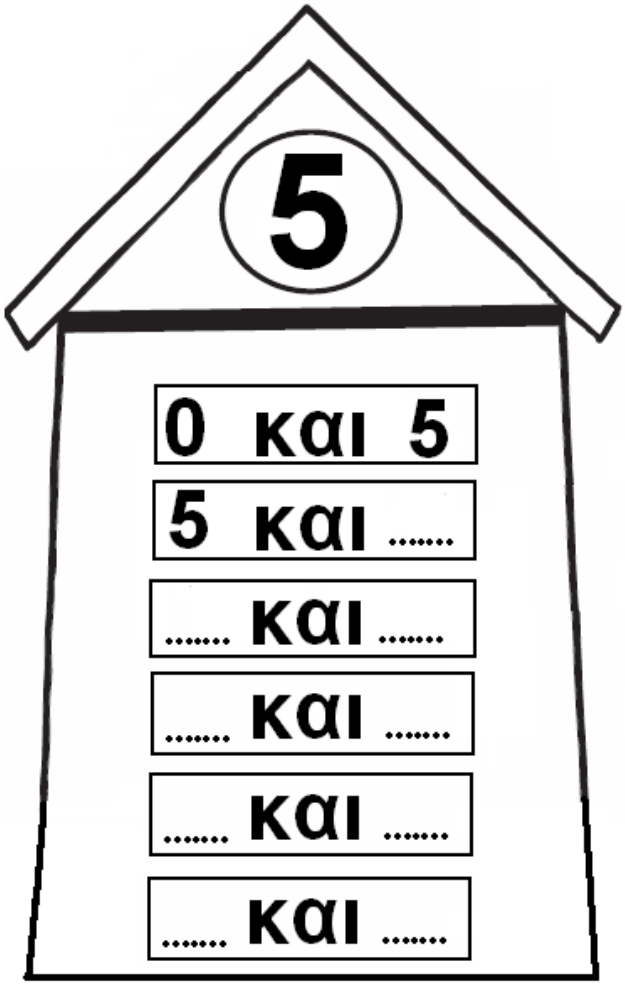

Φτιάχνω τα ζευγαράκια που μένουν σε κάθε σπιτάκι.

2.

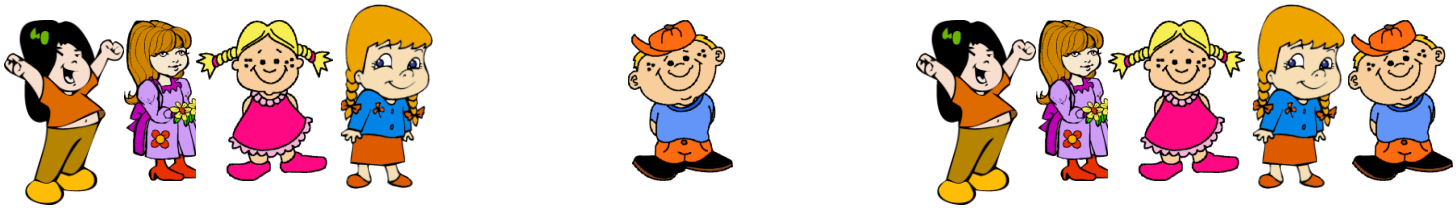

Παρατηρώ και γράφω πόσα είναι όλα μαζί.

και

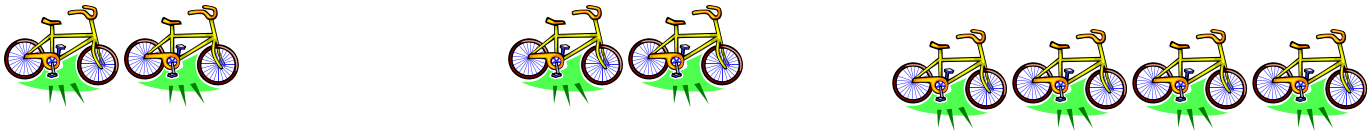

Πόσα είναι **όλα** μαζί;

και

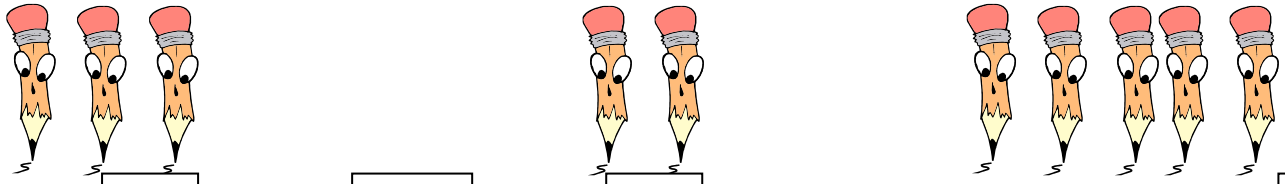

Πόσα είναι **όλα** μαζί;

και

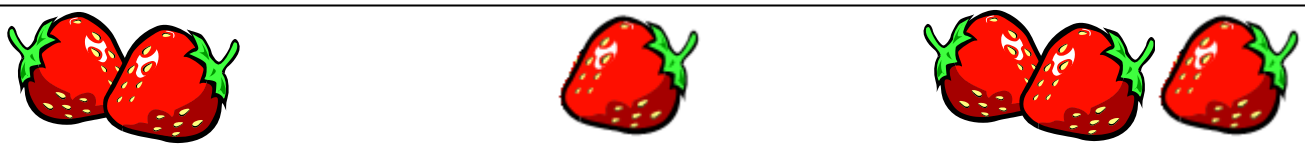

Πόσα είναι **όλα** μαζί;

και

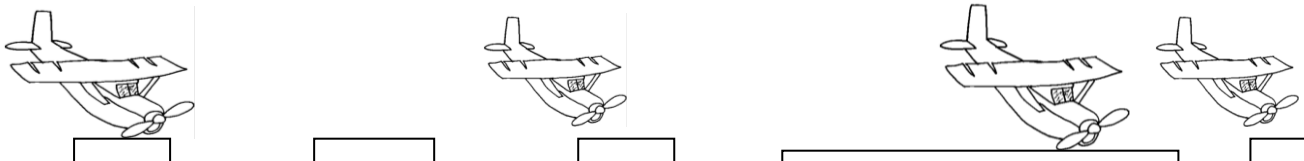

Πόσα είναι **όλα** μαζί;

και

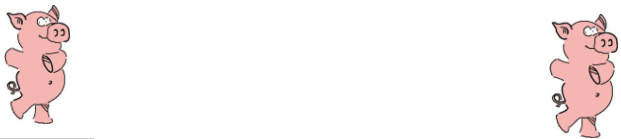

Πόσα είναι **όλα** μαζί;

και

Πόσα είναι **όλα** μαζί;